Веселая математика

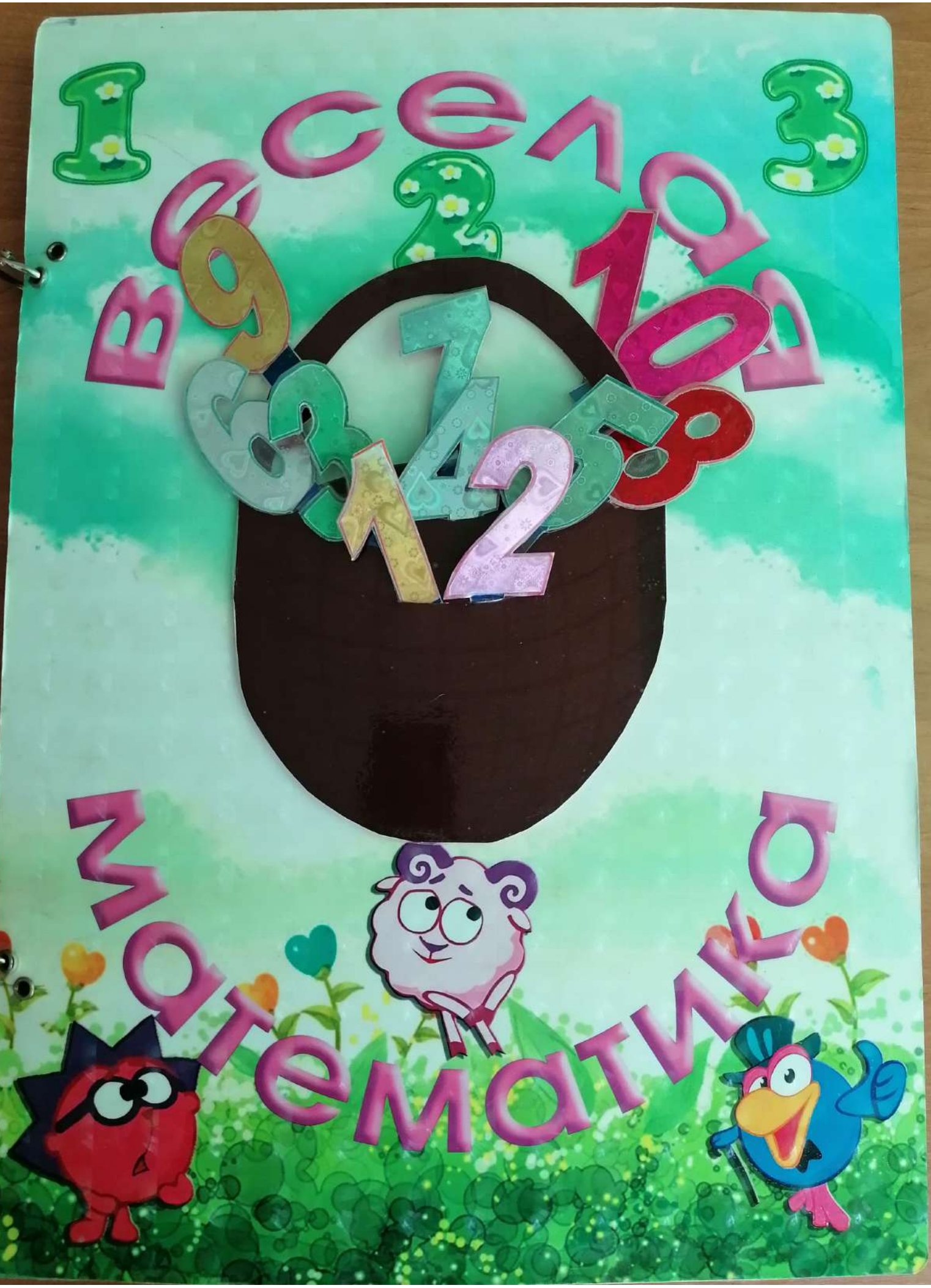

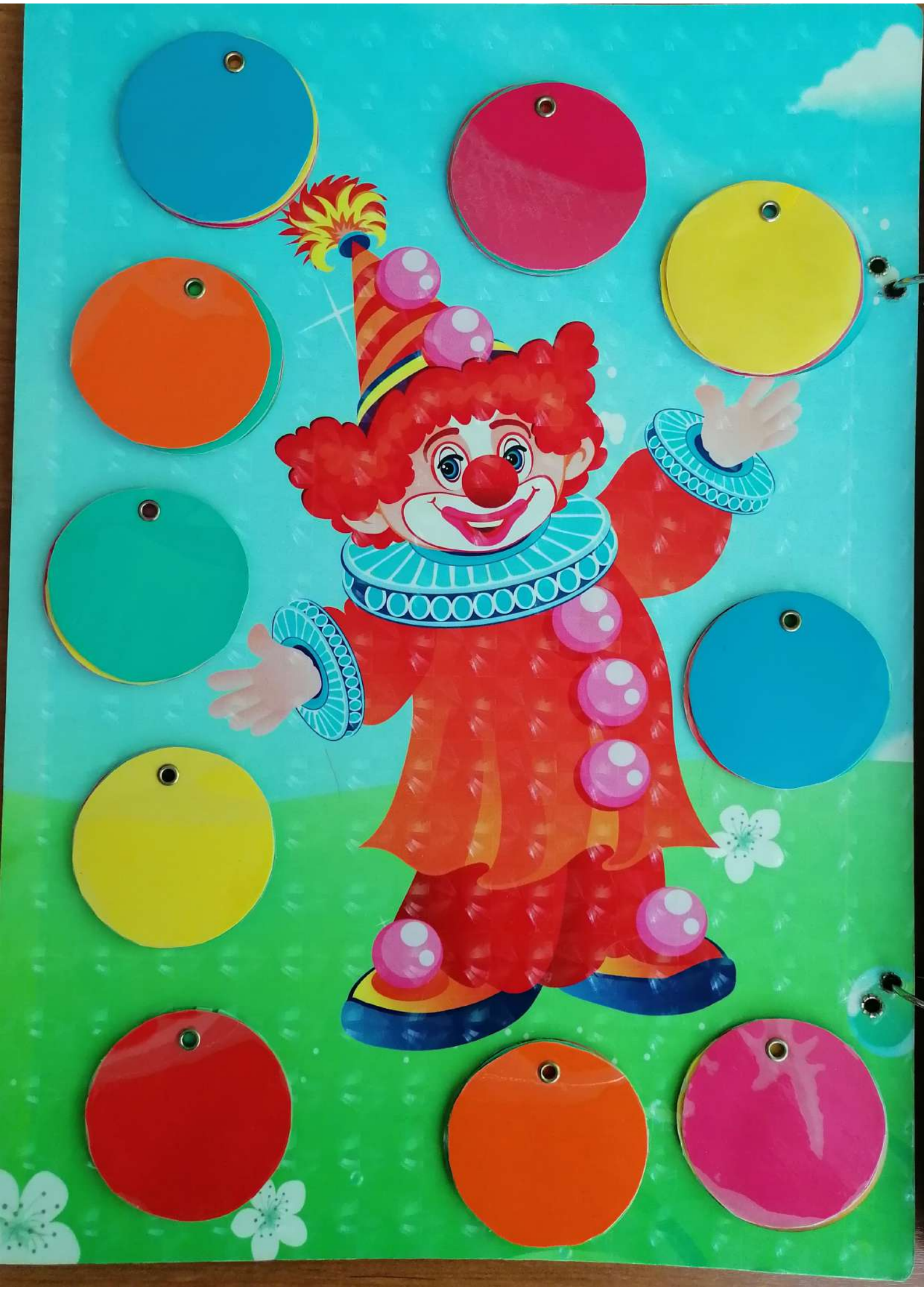

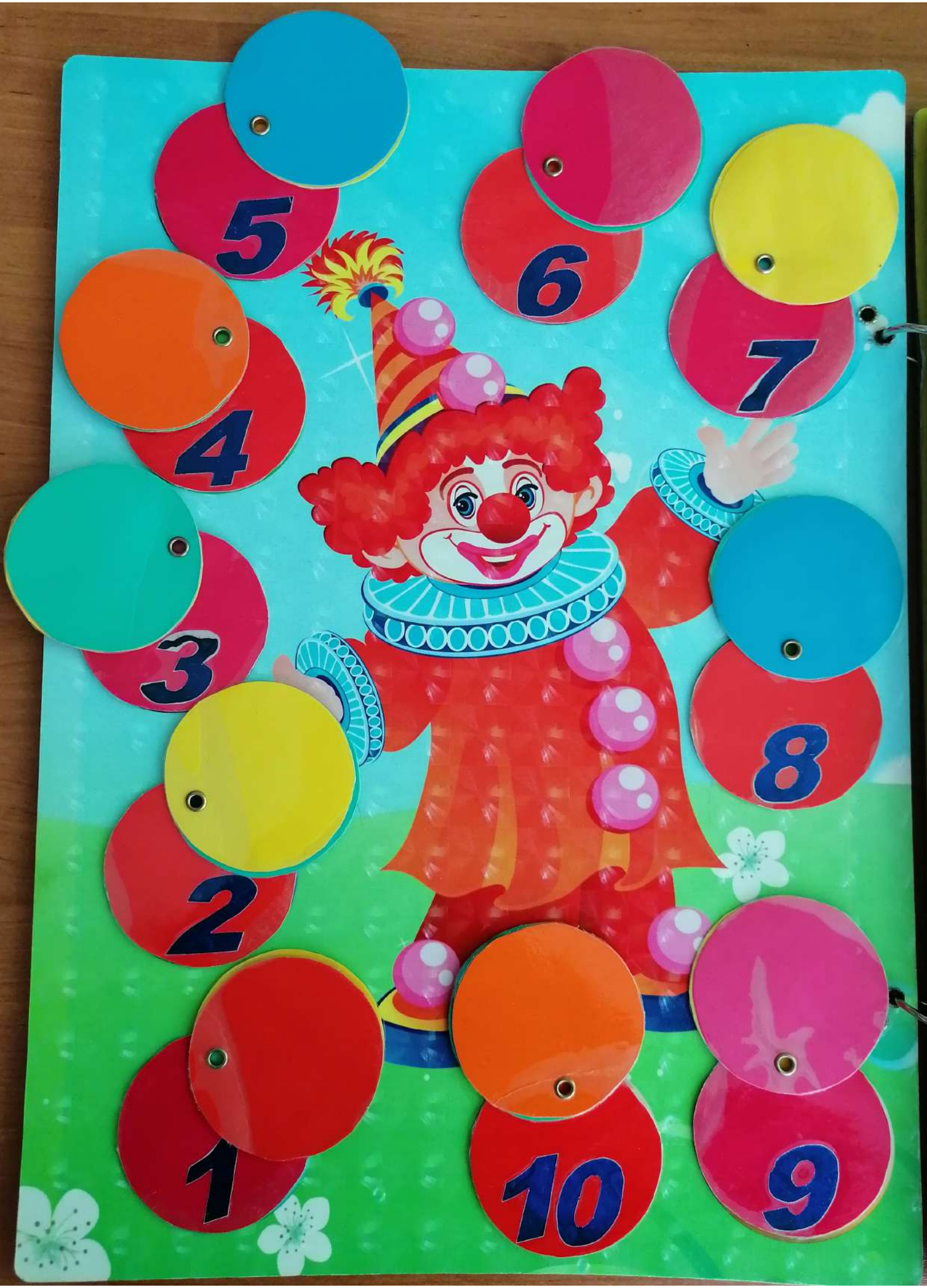
5
6
7
4
3
8
2
1
10
9

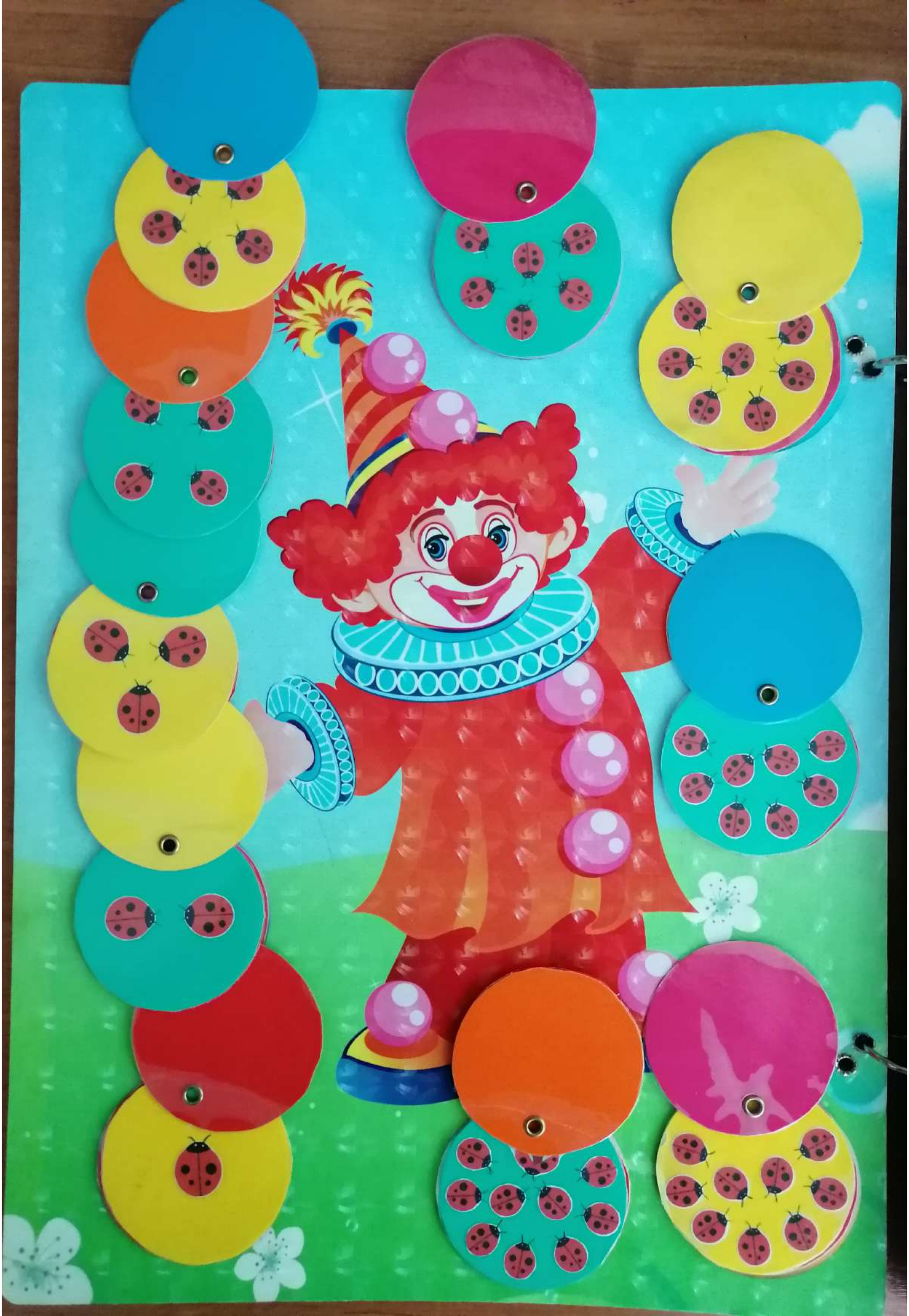

1
2
3
4
Место для прищепок

Made in Germany
www.edding.com
paper • copy • fax
refillable / nachfüllbar
4 004764 841585

4
3
2
1

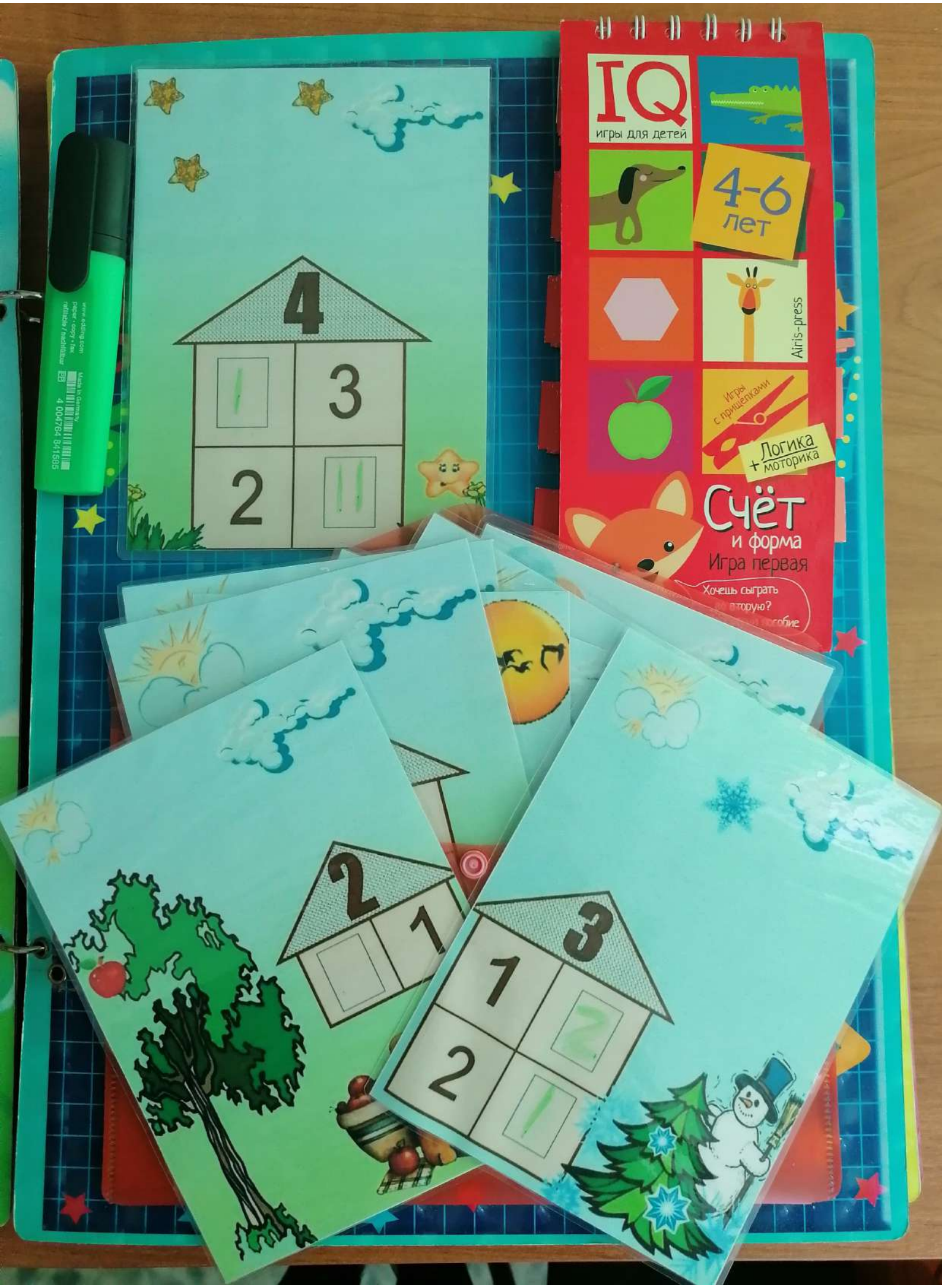
IQ
игры для детей
4-6 лет
Airis-press
Игры с прищепками
Логика + моторика
Счёт и форма
Игра первая
Хочешь сыграть вторую?
4
3
2
1
2
1
3
1
2

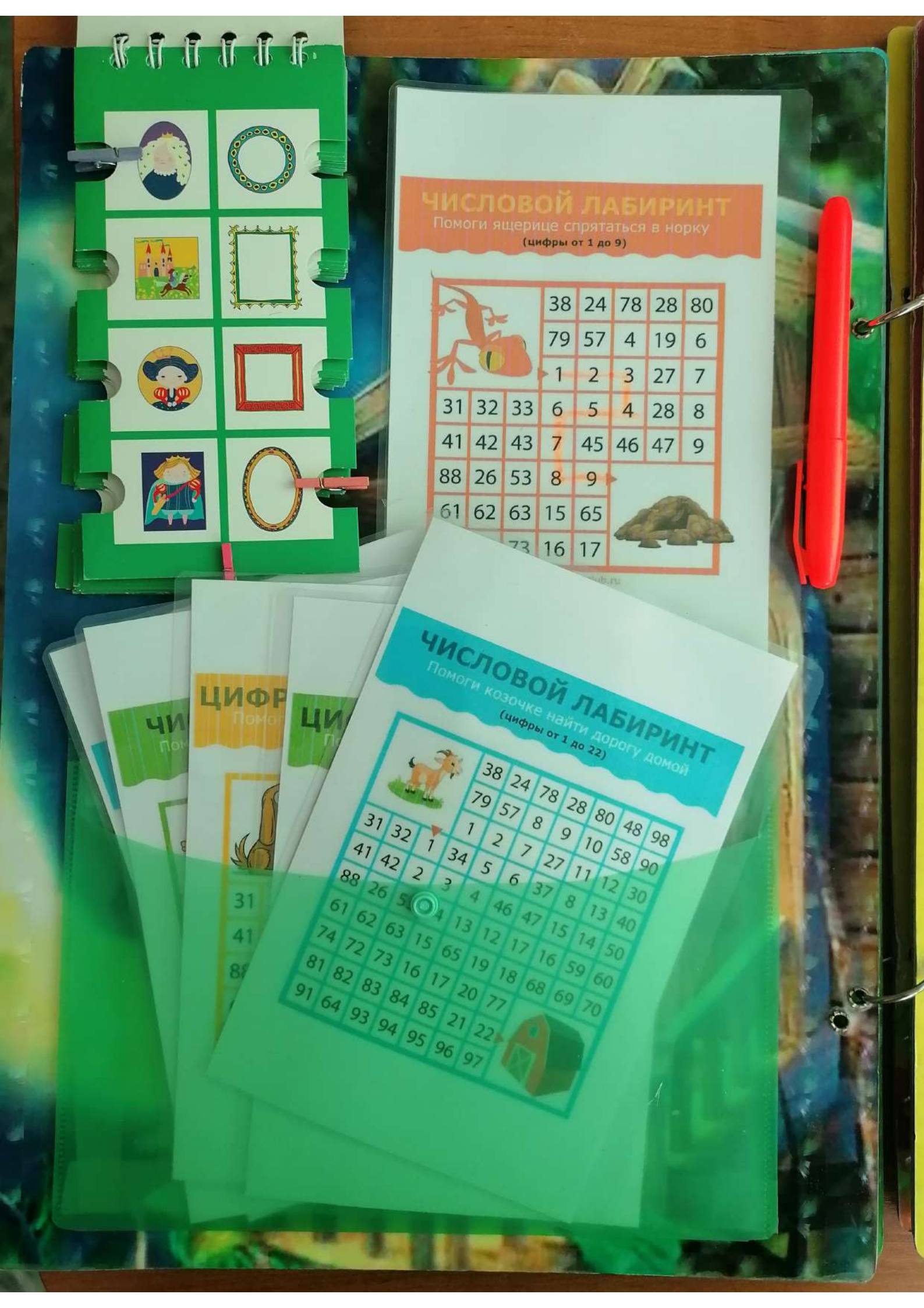
ЧИСЛОВОЙ ЛАБИРИНТ
Помоги ящерице спрятаться в норку
(цифры от 1 до 9)

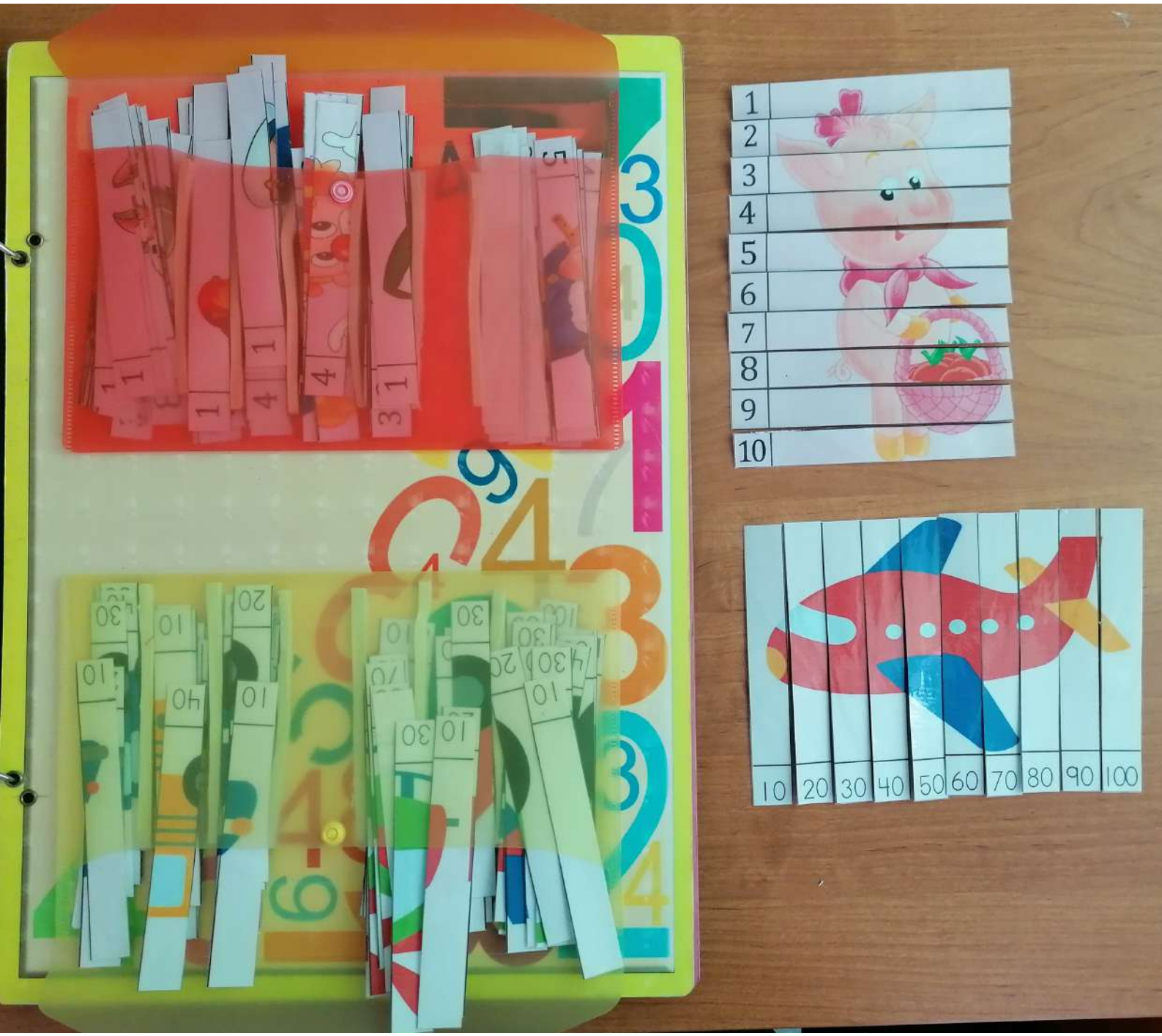

ЧИСЛОВОЙ ЛАБИРИНТ
Помоги козочке найти дорогу домой
(цифры от 1 до 22)

1
2
3
4
5
6
7
8
9
10
10 20 30 40 50 60 70 80 90 100

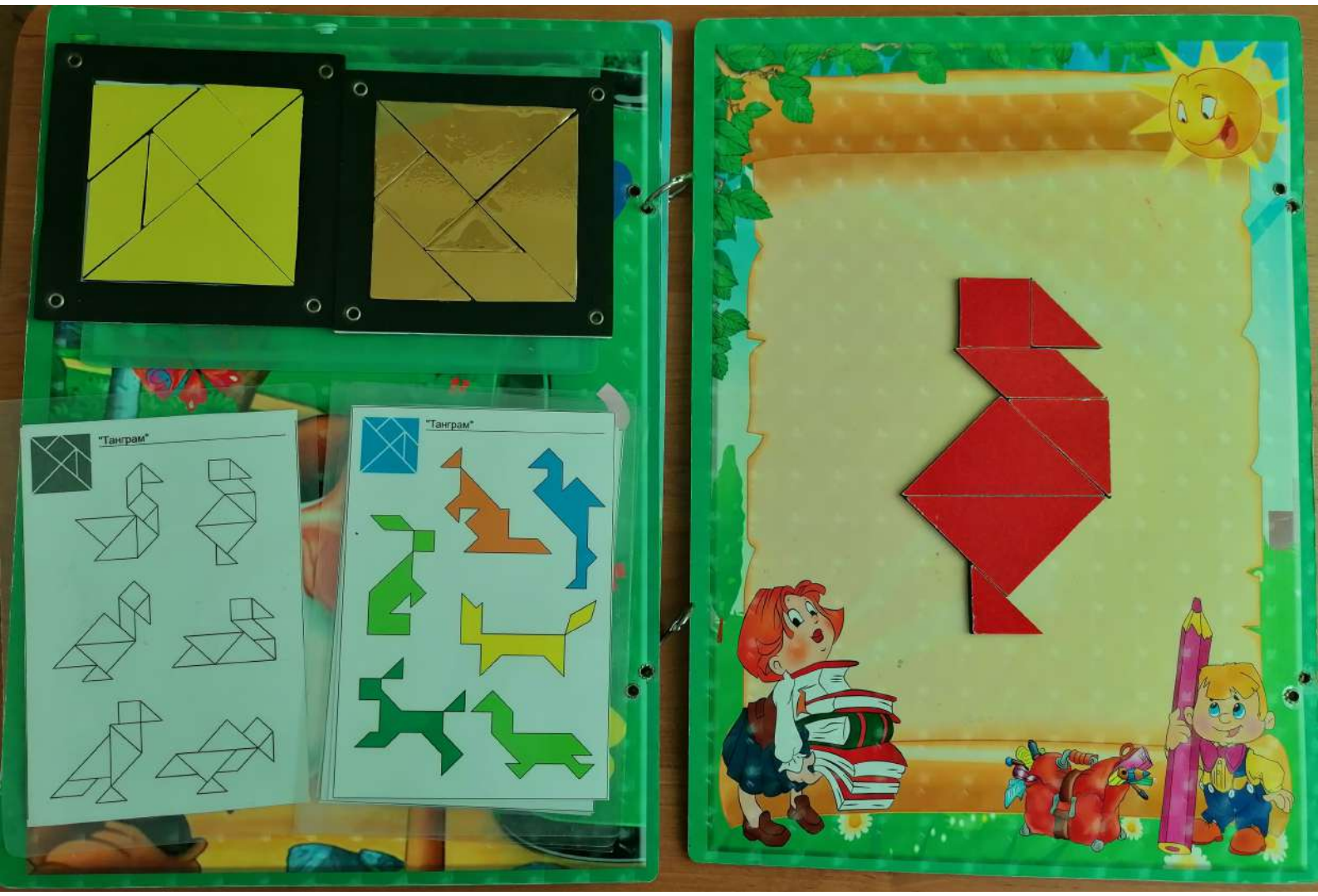

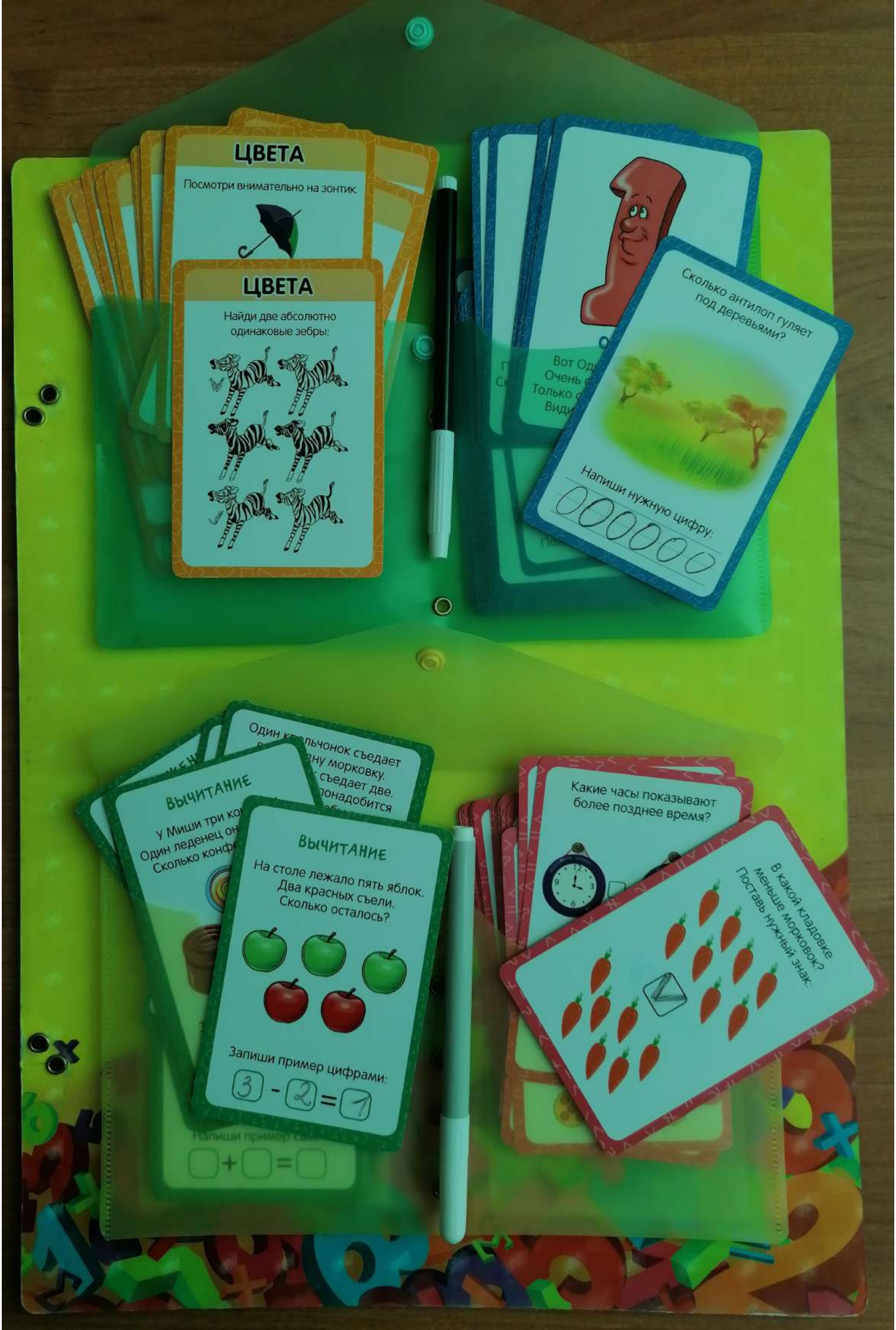

"Танграм"
"Танграм"

ЦВЕТА
Посмотри внимательно на зонтик.
ЦВЕТА
Найди две абсолютно одинаковые зебры:
Сколько антилоп гуляет под деревьями?
Напиши нужную цифру:
ВЫЧИТАНИЕ
На столе лежало пять яблок. Два красных съели. Сколько осталось?
Запиши пример цифрами:
3 - 2 = 1
Какие часы показывают более позднее время?

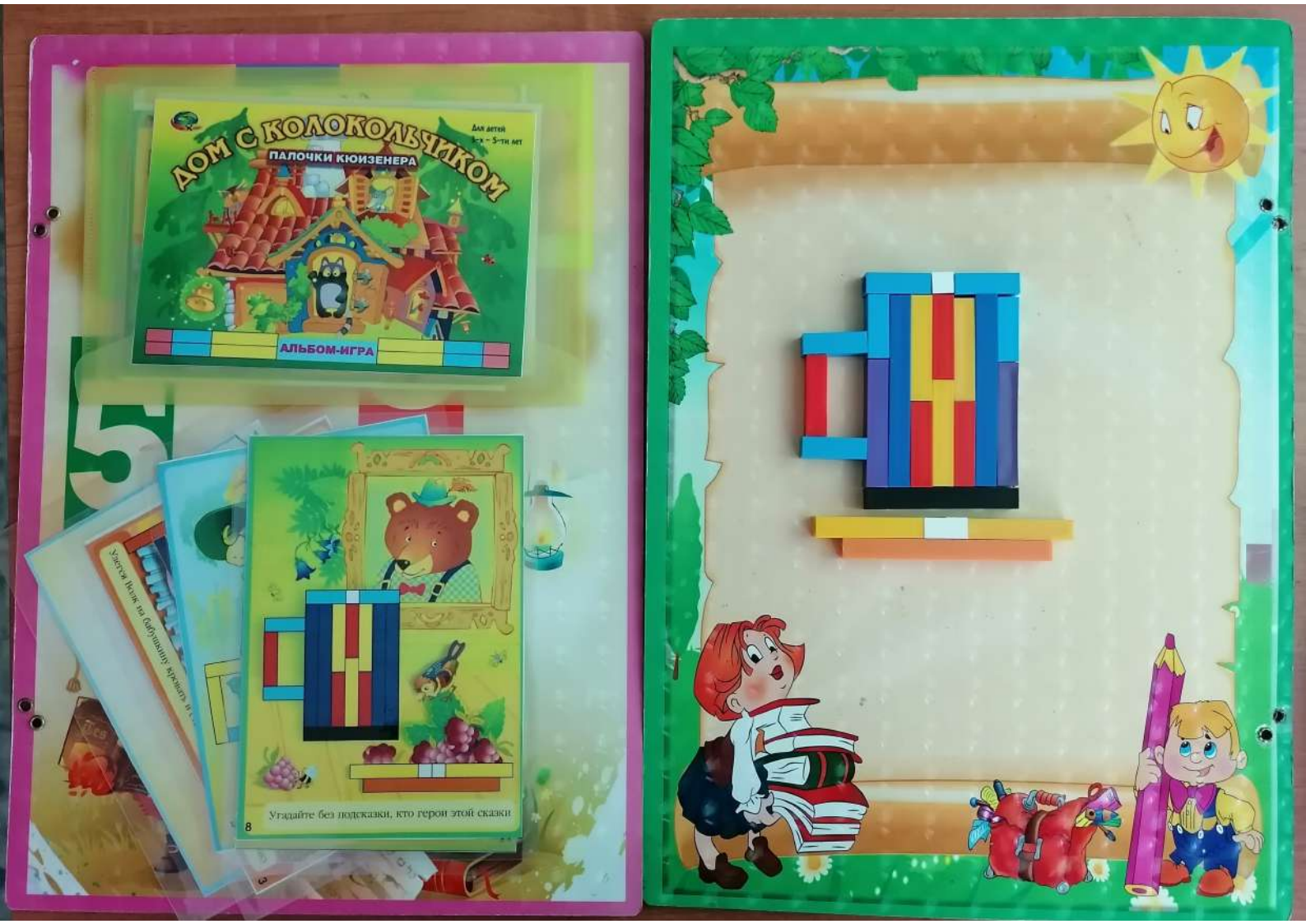

В какой кладовке меньше морковок? Поставь нужный знак.

ДОМ С КОЛОКОЛЬЧИКОМ
ПАЛОЧКИ КЮИЗЕНЕРА
Для детей
4-х – 5-ти лет
АЛЬБОМ-ИГРА
Угадайте без подсказки, кто герои этой сказки
8

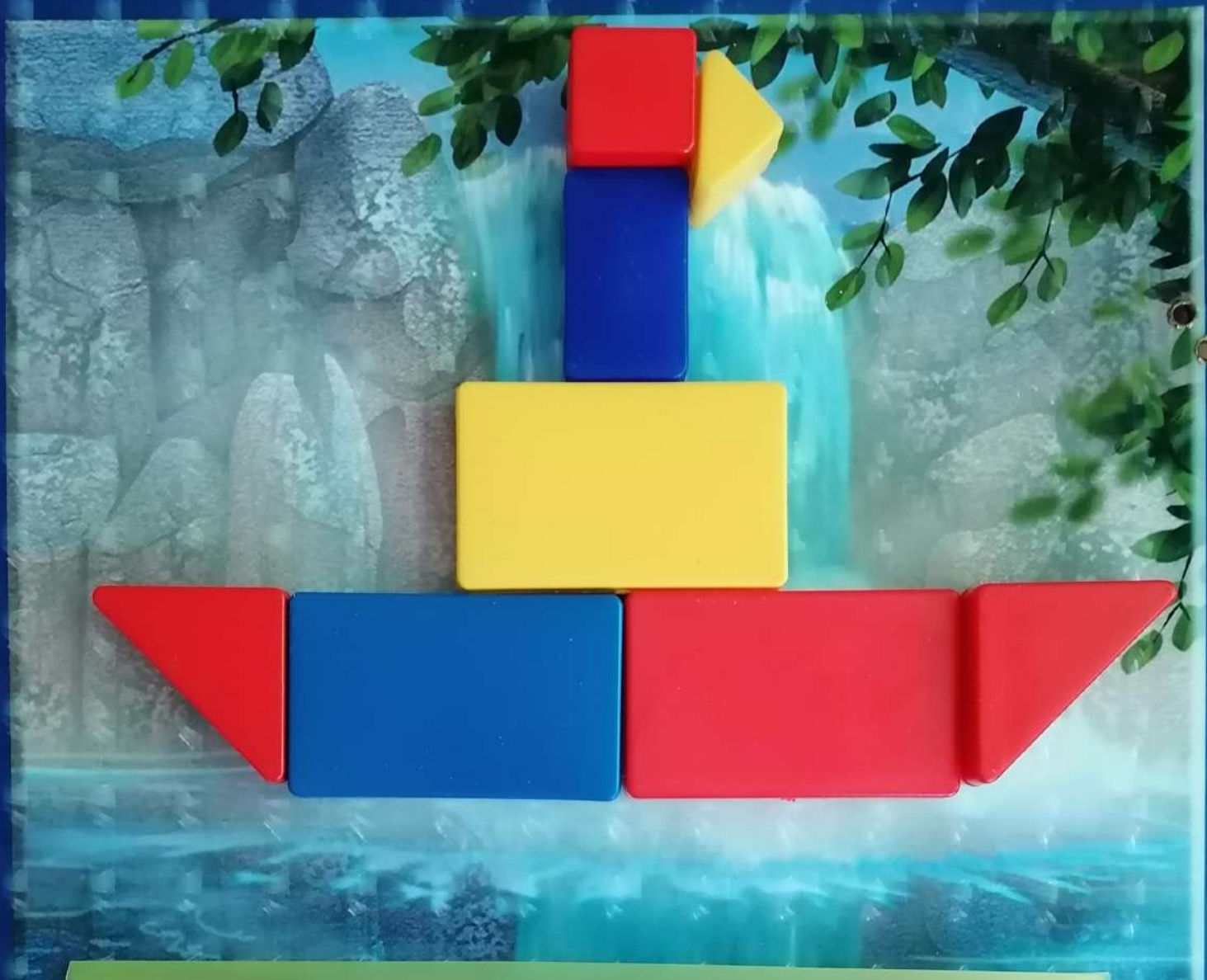

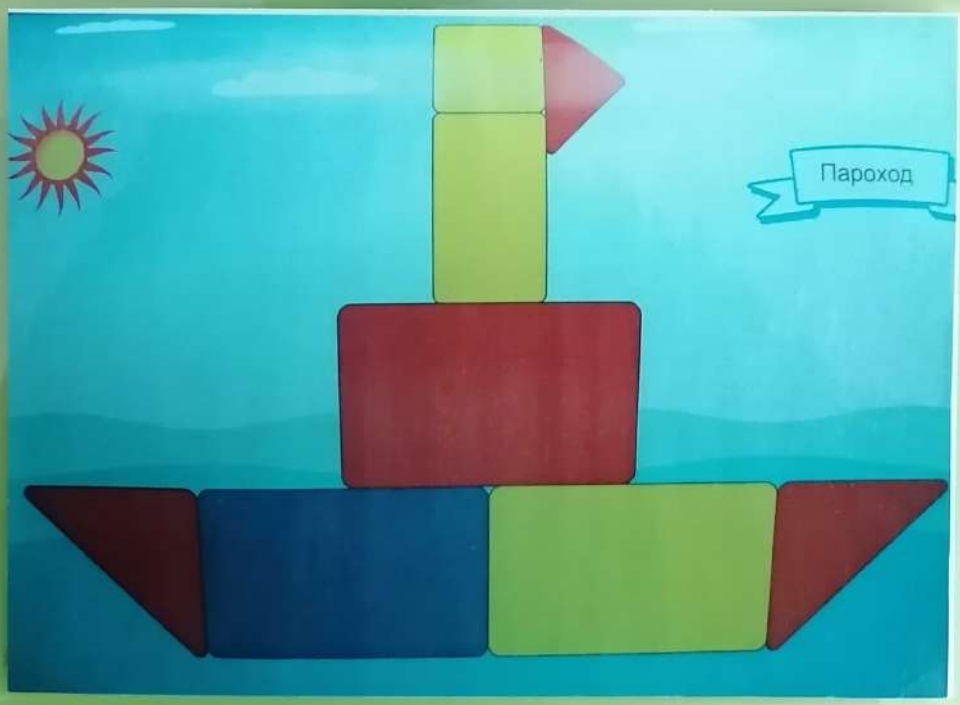
Пароход